الامتحان الوطني الموحد للبكالوريا
الدورة العادية 2013
الموضوع

NS44

المملكة المغربية
وزارة التربية الوطنية
المركز الوطني للتقويم والامتحانات

3	مدة الإنجاز	علوم المهندس	المادة
3	المعامل	العلوم الرياضية (ب)	الشعب(ة) أو المسلك

Constitution de l'épreuve :

Volet 1 :	Présentation de l'épreuve	page : 1/18
Volet 2 :	Présentation du support	pages : 2/18
Volet 3 :	Substrat du sujet	pages : 3/18, 4/18, 5/18
	Documents réponses D. Rep	pages : 6/18, 7/18, 8/18, 9/18, 10/18
Volet 4 :	Documents Ressources D. Res	pages : 11/18, 12/18, 13/18, 14/18, 15/18, 16/18, 17/18
Volet 5:	Grille d'évaluation	page : 18/18

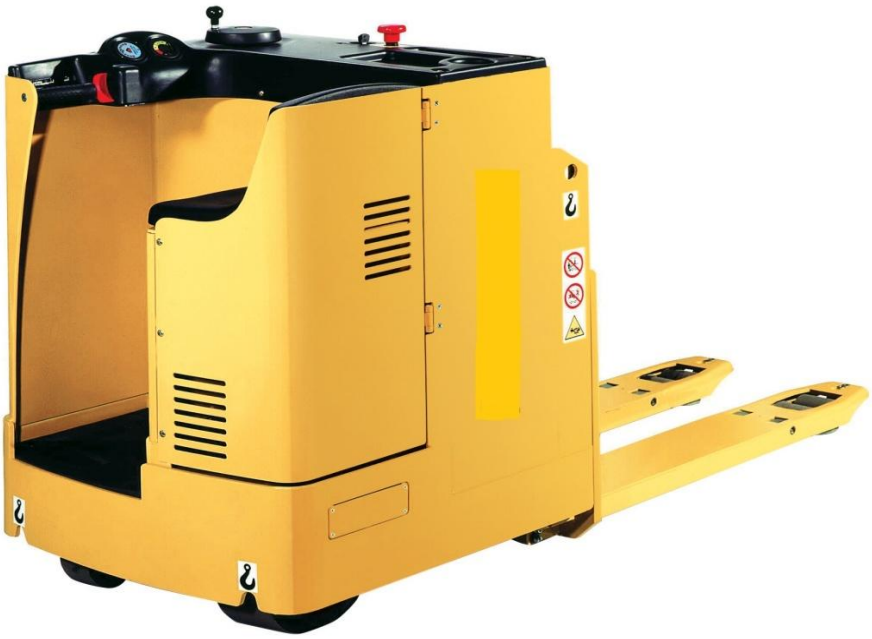

Volet 1 : Présentation de l'épreuve

- Système à étudier : Transpalette électrique ;
- Durée de l'épreuve : 3h;
- Cœfficient : 3;
- Moyens de calcul autorisés : Seules les calculatrices scientifiques non programmables sont autorisées;
- Documents autorisés : Aucun;
- Les candidats rédigeront les réponses aux questions posées sur les documents réponses D.Rep prévus à cet effet.
- Tous les documents réponses D.Rep sont à rendre obligatoirement.

Volet 2 : Présentation du support : (voir D.Res 1, page 11/18)

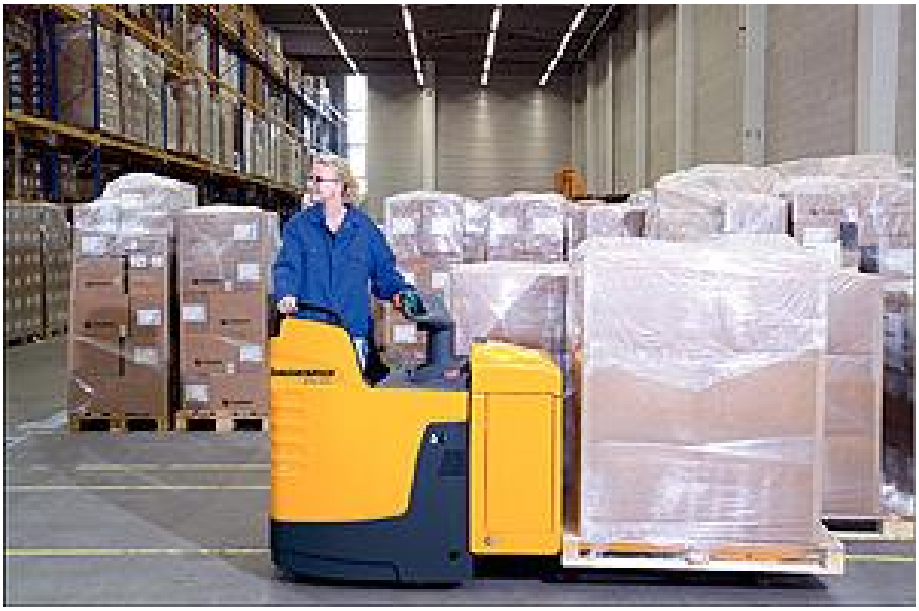

Moins couteux que le chariot élévateur, le transpalette électrique a vu croître son utilisation depuis l'essor des entrepôts de grandes surfaces.
Il est destiné principalement à transporter des charges. Par exemple, charger ou décharger des palettes à partir de l'arrière des camions adossés à un quai.

Le cycle de référence pour le chargement ou le déchargement des palettes est composé de trois étapes :

Etape 1

: Soulever la palette
Le conducteur (cariste) avance le transpalette pour que les fourches passent sous la palette au format normalisé. Il actionne ensuite le système de levée des fourches pour soulever la charge.

Etape 2

: Déplacer la palette
Le cariste avance le transpalette chargé jusqu'au quai ou dépôt.

Etape 3

: Déposer la palette
Le cariste agit sur le système de descente des fourches pour déposer la palette dans la remorque ou au dépôt.
Il retourne ensuite vers le point de départ pour transporter une autre palette.
Le transpalette électrique est constitué principalement de :

- ✓ Nacelle : Support de batteries et fourches ;
- ✓ Timon de commande ;
- ✓ Roues avant ;
- ✓ Roues arrière ;
- ✓ Roue motrice.

Volet 3 : Substrat du sujet

Les responsables d'une société possédant un parc de plusieurs transpalettes électriques dont les caractéristiques sont données D.Res 2, page 12/18 se trouvent confrontés au problème de transporter des charges de **2500Kg (au lieu de 2200kg)** imposées par leur fournisseur de marchandises , tout en gardant les mêmes performances **(vitesse de déplacement et autonomie)**.

Ils ont contacté le fabricant des dits transpalettes qui a décidé de refaire l'étude pour voir si ces transpalettes peuvent - avec quelques modifications près - répondre aux exigences de la société.

Après cette étude le concepteur est sorti avec les conclusions suivantes :

- La structure mécanique restera inchangée ;
- Seuls les vérins de levage, le moteur de traction et la batterie électrique nécessitent un redimensionnement.

Situation d'évaluation 1

Vous êtes membre de l'équipe qui mène cette étude, donc vous êtes censés connaître le système et son environnement ; pour cela on vous demande de réaliser les tâches N° 1 et N°2 en utilisant les D.Res 1, 2, 3,4,5 et 6; pages respectives 11/18, 12/18, 13/18, 14/18, 15/18 et 16/18

Tâche N°1

Sur le document D.Rep 1, page 6/18

1-1-1) compléter le diagramme des interacteurs **(Pieuvre).**

1-1-2) compléter le tableau des fonctions de service.

Tâche N°2 :

1-2) Sur le document D.Rep 2, page 7/18, compléter le diagramme des chaînes fonctionnelles.

Situation d'évaluation 2

Pour résoudre la problématique suscitée, on s'intéresse premièrement à l'étude du mécanisme de levage afin de redimensionner les vérins.

Le transpalette est constitué principalement de trois sous ensembles : un châssis, un tablier porte-fourches et une chaîne cinématique entre ces deux éléments qui assure les fonctions techniques FT121 et FT122 définies par le FAST D. Res 3, page 13/18

Les solutions techniques pour satisfaire la fonction FT1 sont représentées sous la forme d'un schéma cinématique (D.Res 4, page 14/18).

Le système est symétrique par rapport au plan du schéma cinématique. Tous les centres d'articulation (A, B, C, D, ...) sont doubles ; en fait, chacune des articulations est la projection de deux articulations symétriques sur ce plan.

Les tiges des deux vérins en liaison pivot aux points M actionnent deux dispositifs à parallélogrammes déformables ABJK identiques. Ce système nommé « cinématique haute » permet d'imposer au tablier porte fourche 5 une translation circulaire par rapport au sol (respect de la fonction FT12).

La translation du point B fixé au tablier permet le basculement du levier de renvoi 4 qui actionne une deuxième chaîne cinématique nommée « cinématique basse » qui aide à la levée des fourches (respect de la fonction FT12).

Tâche N°1 :

On donne le schéma cinématique minimal du système de levage en position haute D. Res 4, page 14/18 **et le schéma cinématique minimal de levage en position basse sur D. Res 3, page 8/18**

2-1-1) Sur D.Rep 3, page 8/18 **représenter le vérin dans cette position.**

2-1-2) Pour soulever la charge, le déplacement du tablier porte fourche entre la position basse et la position haute est caractérisé par deux mouvements l'un horizontal et l'autre vertical Sur D.Rep3, page 8/18 donner les valeurs des deux composantes du déplacement (prendre les mesures sur les deux schémas).

Remarques : **le levier 4 (ABC) tourne autour du point B.**

La chape 7 (EFD) tourne autour du point F.

La barre de poussée est articulée en C au levier 4 et en E à la chape 7.

Les deux schémas sont représentés à la même échelle. Echelle: 1/16

Tâche N°2 :

Sur le D.Res 5, page 15/18, on représente le schéma du circuit hydraulique des deux vérins simple effet, montés en parallèle.
Sur le timon de commande on trouve deux boutons poussoir **m** (pour commander la montée) et **d** (pour commander la descente).
Répondre sur D.Rep 4, page 9/18

2-2-1) Préciser l'électrovanne qu'il faut alimenter pour faire: monter les vérins, descendre les vérins.

2-2-2) Quelle est la fonction du variateur de débit dans le système?

2-2-3) Que se passe t il si l'on alimente simultanément EV1 et EV2 quand le variateur de débit se trouve dans un état intermédiaire entre fermé et ouvert ?

2-2-4) Compléter la table de vérité en évitant l'alimentation des électrovannes simultanément.

2-2-5) **Donner les** équations logiques de commande de EV_1 et de EV_2 **.**

2-2-6) Compléter **alors** le schéma électrique de commande des électrovannes de EV_1 et EV_2.

Tâche N°3

Les deux vérins équipant le transpalette sont identiques voir D.Res 5, page 15/18.
Pour soulever la charge de 2500 Kg, on suppose que l'effort développé par les deux vérins est de 30 kN (15 kN chacun). Répondre sur D.Rep 4, page 9/18

2-3-1) Calculer le diamètre théorique **D en mm** du piston du vérin, sachant que la pression d'alimentation est réglée à 200 bars. .

2-3-2) Faut-il changer les vérins ? Justifier votre réponse.

Situation d'évaluation 3

Pour résoudre la problématique suscitée, on va étudier la chaîne de transmission de puissance afin de redimensionner le moteur de traction du transpalette et la batterie.

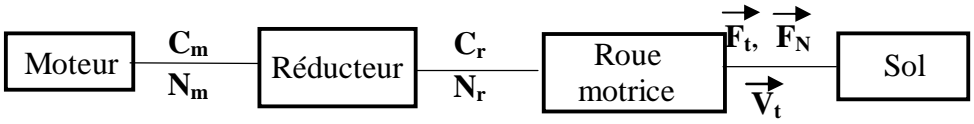

Tâche N°1 :

La chaîne de transmission de puissance est représentée par le schéma bloc suivant :

La modélisation de la roue motrice et les efforts auxquels elle est soumise est représentée sur le document D.Res 7, page 17/18, Fig.1.

- L'intensité de l'effort normal du sol sur la roue motrice est F_N = 942,5 N
- L'angle d'adhérence tangφ = 0.8

Le transpalette étant chargé, sur le document D.Rep 5, page 10/18

3-1-1) Calculer l'intensité F_t de l'effort tangentiel $\vec{F}_t$.

3-1-2) Calculer la vitesse Nr (en tr/mn) à la sortie du réducteur **le couple Cr (en Nm) nécessaire pour vaincre l'effort tangentiel Ft,** sachant que le mouvement du transpalette est rectiligne et sa vitesse est V_t = 10 km/h.

3-1-3) En vous aidant du schéma cinématique minimal du réducteur et des caractéristiques des roues dentées (D.Res 6, page 16/18), déterminer le rapport de réduction k = N_r/N_m et en déduire la vitesse N_m en (tr/mn) du moteur de traction. On prendra N_r = 212 t_r/mn quelque soit le résultat trouvé dans la question 3-1-2.

3-1-4) sachant que le réducteur a un rendement η = 90 %, déterminer **la puissance Pm et** le couple C_m du moteur. Justifier pourquoi le moteur reste inchangé.

Tâche N°2 : Etude de l'autonomie du transpalette

On se propose d'étudier le bilan énergétique du transpalette et d'en déduire s'il est nécessaire de changer la batterie de **capacité Q**= 450 Ah **et de tension E**= 24 V. **Sur le document D.Rep 5, page 10/18**

3-2-1) **Montrer que** l'énergie **disponible sur la batterie est** W_b = **10800** Wh.

3-2-2) En vous aidant des documents D.Res 2, page 12/18 et **D.Res 7, page 17/18, Fig.3, et on suppose que :**

Pendant le temps t3 le transpalette transporte une palette de 2500 kg et parcourt une distance de 100 m; la puissance fournie par le moteur de traction est de 3 kW.

Pendant le temps t8 le transpalette est vide et parcourt une distance de 100 m; la puissance fournie par le moteur de traction est de 1 kW.

Sur le document D.Rep 5, page 10/18.

a) Compléter le tableau1 relatif à un cycle standard

b) En déduire le temps global t_c **(en secondes)** pour que le transpalette réalise un cycle standard.

c) En déduire l'énergie électrique totale W_c **(en Wh)** fournie par la batterie pour réaliser un cycle standard.

Le schéma simplifié du circuit qui alimente le moteur de traction à partir de la batterie est représenté sur le document D.Res 7, page 17/18, Fig.2. Sur le document D.Rep 5, page 10/18.

3-2-3) **Préciser** la nature de la conversion d'énergie : alternative/continue (~/-) ou continue/alternative (-/~).

3-2-4) Calculer le temps d'utilisation du transpalette t_u **(en h)** entre deux recharges de la batterie en supposant que le transpalette consomme une quantité d'énergie Wc = 46,5 wh pendant 90 s au cours d'un cycle standard.

3-2-5) **La** charge de la remorque d'un camion nécessite **le transport de** vingt palettes. **Calculer** le nombre de camions n_c **à charger avant** que la batterie **se décharge**.

3-2-6) Calculer la capacité **Q (en Ah)** de la batterie **nécessaire pour charger** 14 **camions.**

14 étant le nombre de camions à charger **en utilisant** une batterie de 24V – 450 Ah pour un transpalette de **2200 kg. Que peut on** conclure **pour charger le même nombre de camions avec un transpalette de 2500 kg.**

D.Rep 1

SEV1 ;Tâche N°1

1-1-1)

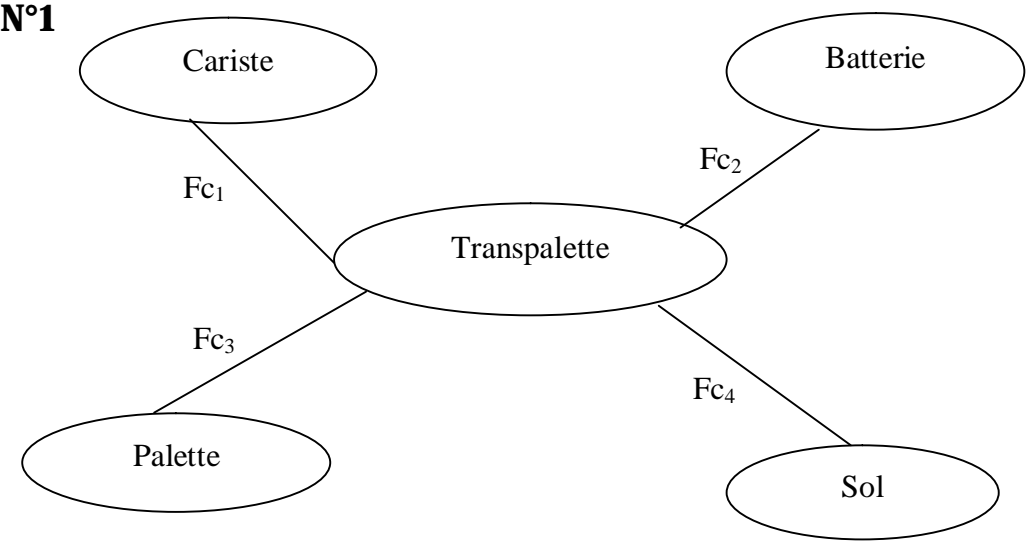

1-1-2)

Fp	Permettre au cariste de déplacer la palette en toute sécurité.
Fc_1	……
Fc_2	Etre autonome en énergie électrique.
Fc_3	……
Fc_4	Etre adapté au sol.

D.Rep 2

SEV1 ;Tâche N°2

1-2)

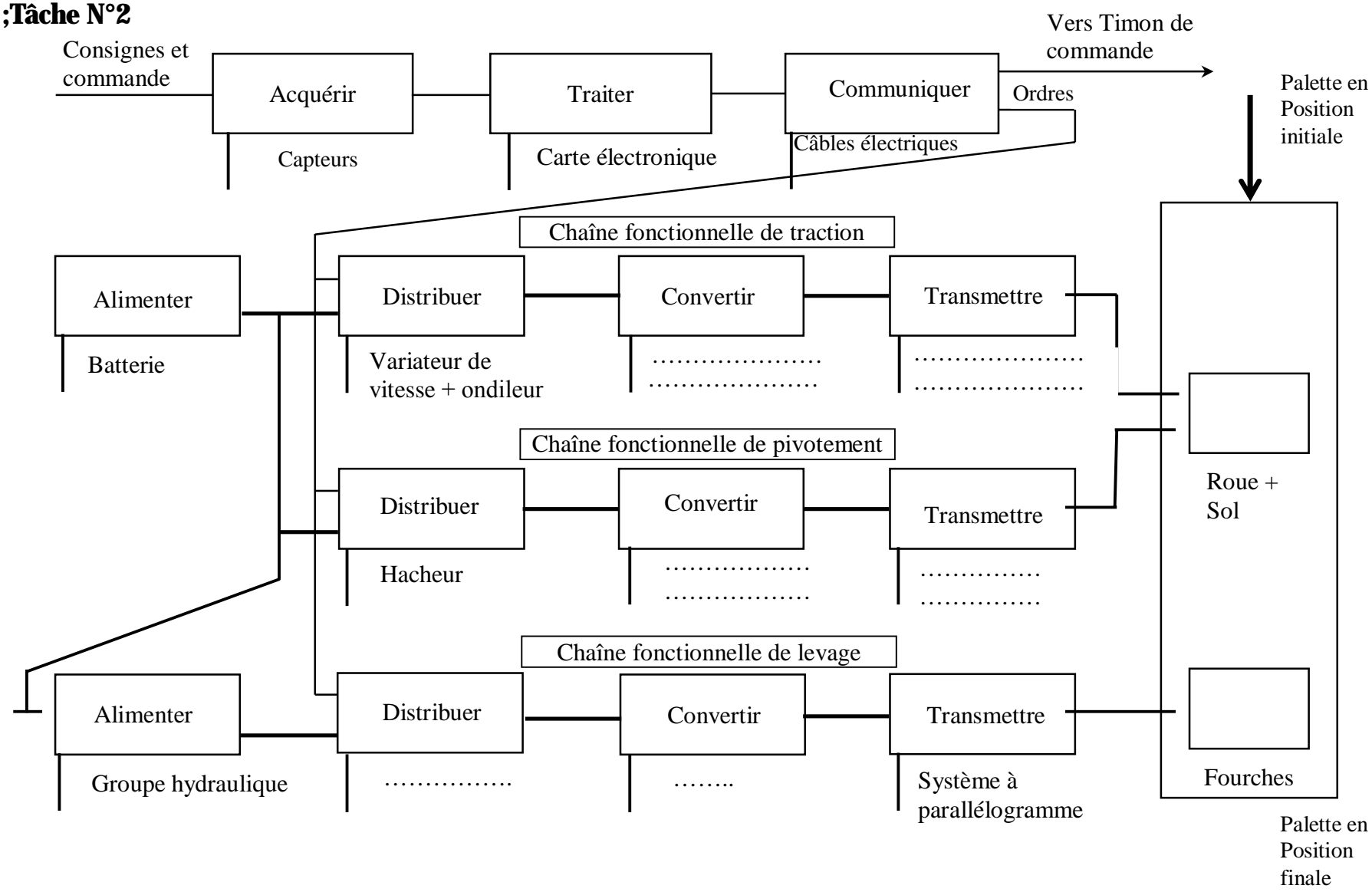

D.Rep 3

Schéma cinématique minimal du système de levage en position basse

Échelle : 1/16

SEV2 ;Tâche N°1

2-1-1)

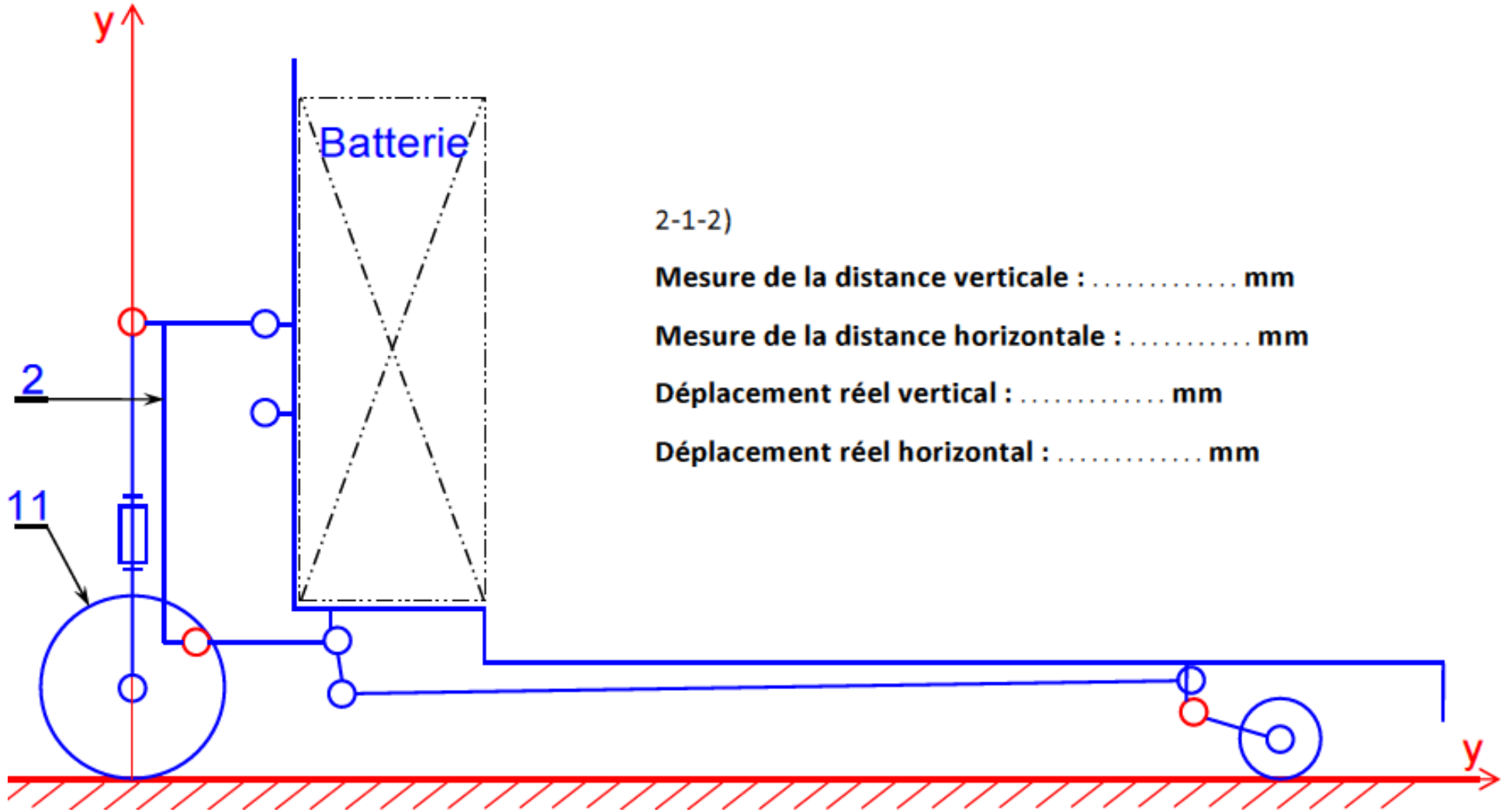

2-1-2)

Mesure de la distance verticale : ..... mm

Mesure de la distance horizontale : ..... mm

Déplacement réel vertical : ..... mm

Déplacement réel horizontal : ..... mm

D.Rep 4

SEV2 ;Tâche N°2

2-2-1)

	Electrovannes
Monter les vérins	
Descendre les vérins	

2-2-2)

.....

2-2-3)

.....

2-2-4) **La table de vérité :**

m	d	EV_1	EV_2
0	0		
0	1		
1	1		
1	0		

2-2-5) **Equations des électrovannes EV1 et EV2**

EV1 =..... **EV2 =**.....

226)

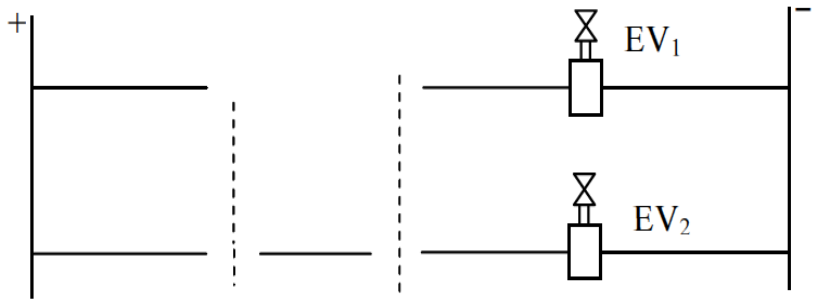

Schéma électrique de commande des électrovannes :

SEV2 ;Tâche N°3 :

2-3-1)

.....

.....

2-3-2)

.....

.....

D.Rep 5

SEV3 ;Tâche N°1 :

3-1-1) L'intensité de l'effort tangentiel F_t :

.....

..... F_t = ...N

3-1-2) Calcul de Cr et de **Nr** :

.....

..... Cr = ...N.m

.....

..... **Nr** = ...tr/min

3-1-3) Calcul de K et de N_m

..... K = ...

.....

..... N_m = ...tr/min

3-1-4) Calcul de P_m et de C_m

.....

..... P_m = ...W

.....

.....

..... C_m = ...N.m

SEV3 ;Tâche N°2 :

3-2-1) ..... W_b = ...Wh

3-2-2)

a) Tableau 1 :

t_1 = 3 s	t_2 = **62s**	t_3 = ...	t_4 = 1,6 s	t_5 = **1,9s**	t_6 = 2,1 s	t_7 = **46s**	t_8 = ...	t_9 = 2,6 s
W_1 = 1,91 Wh	W_2 = 5,16Wh	W_3 =.....		W_5 =0,05 Wh	W_6=0,05 Wh	W_7 =2,5Wh	W_8 =.....	

b) ..... t_c = ... s

c) ..... W_c= .....Wh

3-2-3) .....

3-2-4) .....

..... t_u = ...h

3-2-5) .....

.....

.....

..... n_c = ...

3-2-6) .....

.....

..... Q =.....

.....

D.Res 1

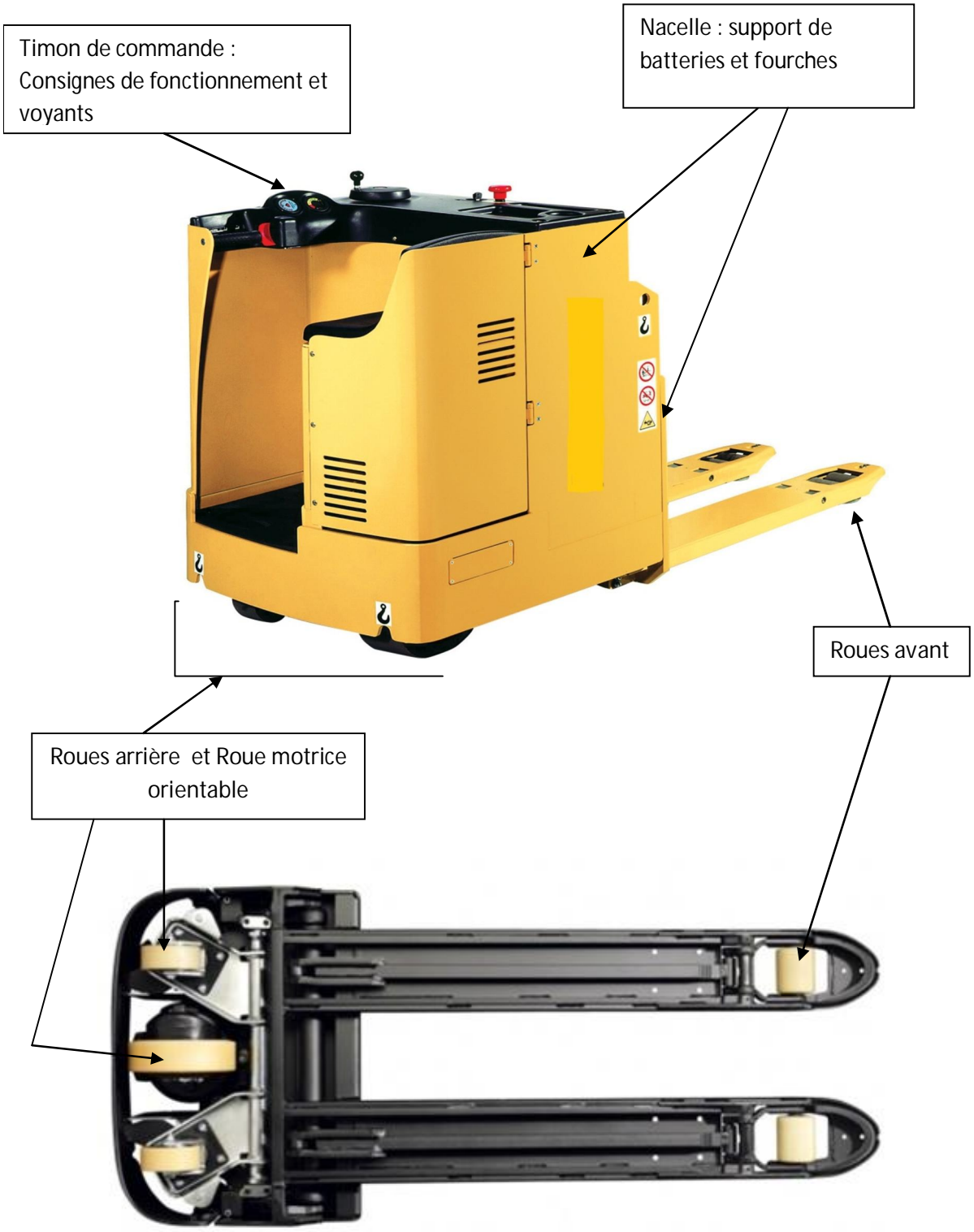
Timon de commande : Consignes de fonctionnement et voyants
Nacelle : support de batteries et fourches
Roues avant
Roues arrière et Roue motrice orientable

D.Res 2

DR Extrait du cahier des charges fonctionnel

Fonction		Critères	Niveaux
Fp	FT1 : Soulever et déposer la charge	Masse de la charge	2200 Kg
		Position du centre de gravité de la charge	1181 mm à partir du point O
		Temps de levée avec charge/sans charge	3s/2,1s
		Temps de descente avec charge/sans charge	1,9s/2s
		Hauteur de levage (course des fourches)	130 mm
		Coefficient de sécurité	S=1,5
	FT2 : Déplacer la charge	Vitesse de translation avec charge sans charge	10/12 km/h
		Temps d'accélération avec charge /sans charge	6,2/4,6 s
		Pente maxi du sol	8,5° ou 15 %
		Pente pour démarrage en côte	6,9 ou 12%
		Distance accélération	10 m maxi
		Puissance nominale moteur de translation	3 kw
		Masse à vide du transpalette	710 kg
		Masse des batteries	410 kg
		Tension batteries, capacité nominale	24V/450 Ah
		Dimensions roue motrice	250 x 100mm

D.Res 3

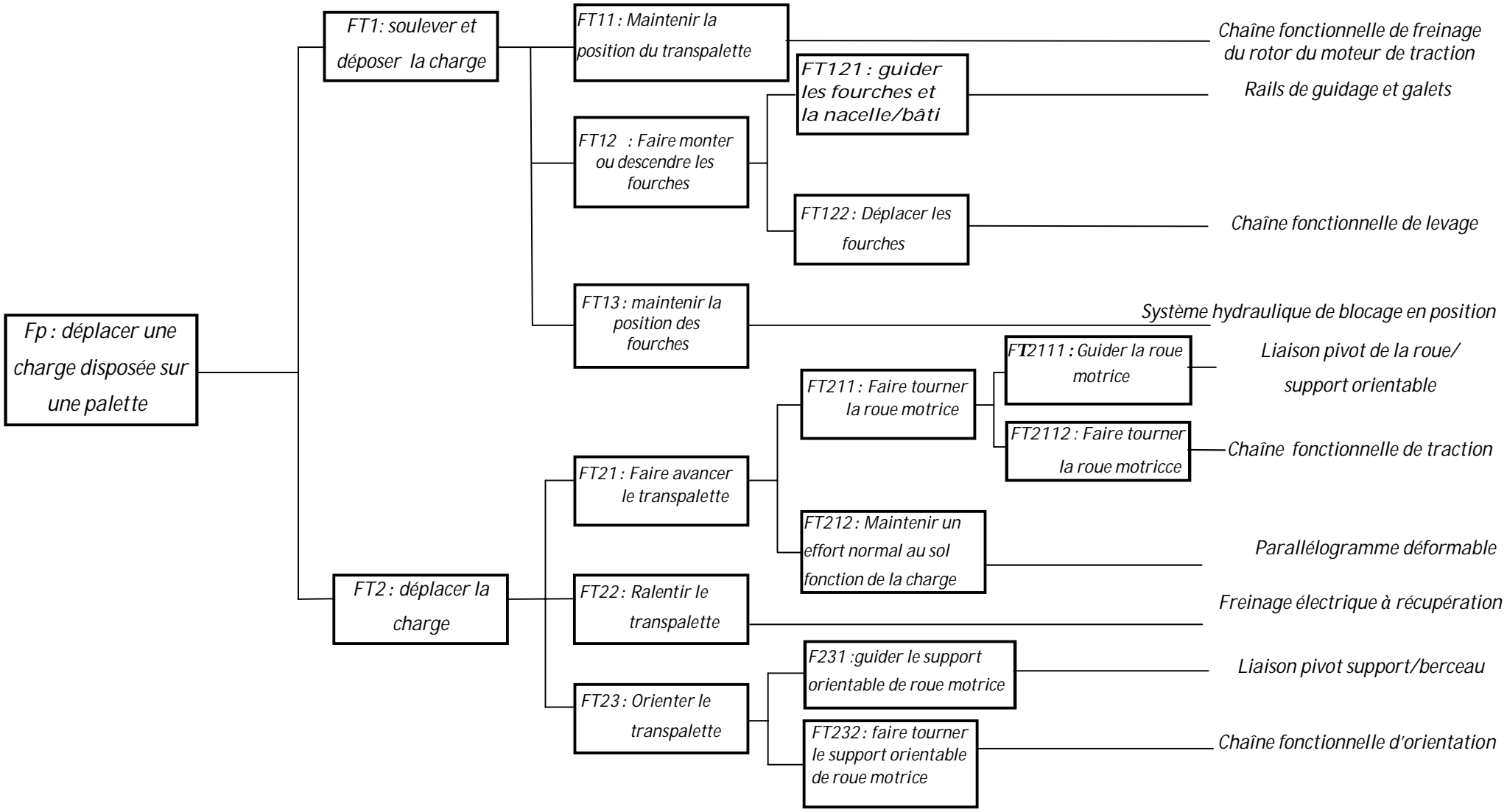

FAST DESCRIPTIF PARTIEL

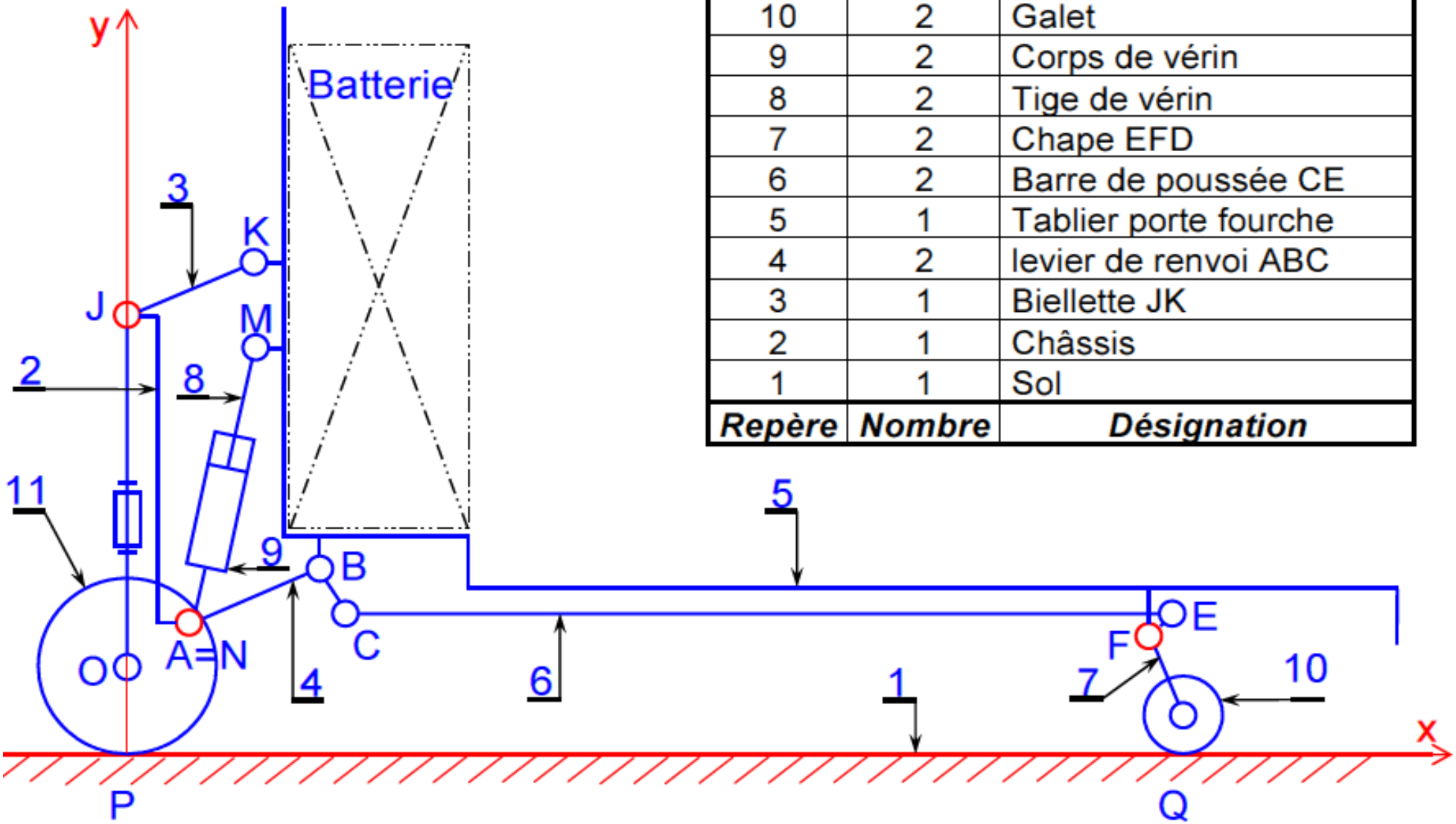

D.Res 4

Schéma cinématique minimal du système de levage en position haute

Échelle : 1/16

Repère	Nombre	Désignation
11	1	Roue motrice
10	2	Galet
9	2	Corps de vérin
8	2	Tige de vérin
7	2	Chape EFD
6	2	Barre de poussée CE
5	1	Tablier porte fourche
4	2	levier de renvoi ABC
3	1	Biellette JK
2	1	Châssis
1	1	Sol

D.Res 5

Schéma du circuit hydraulique

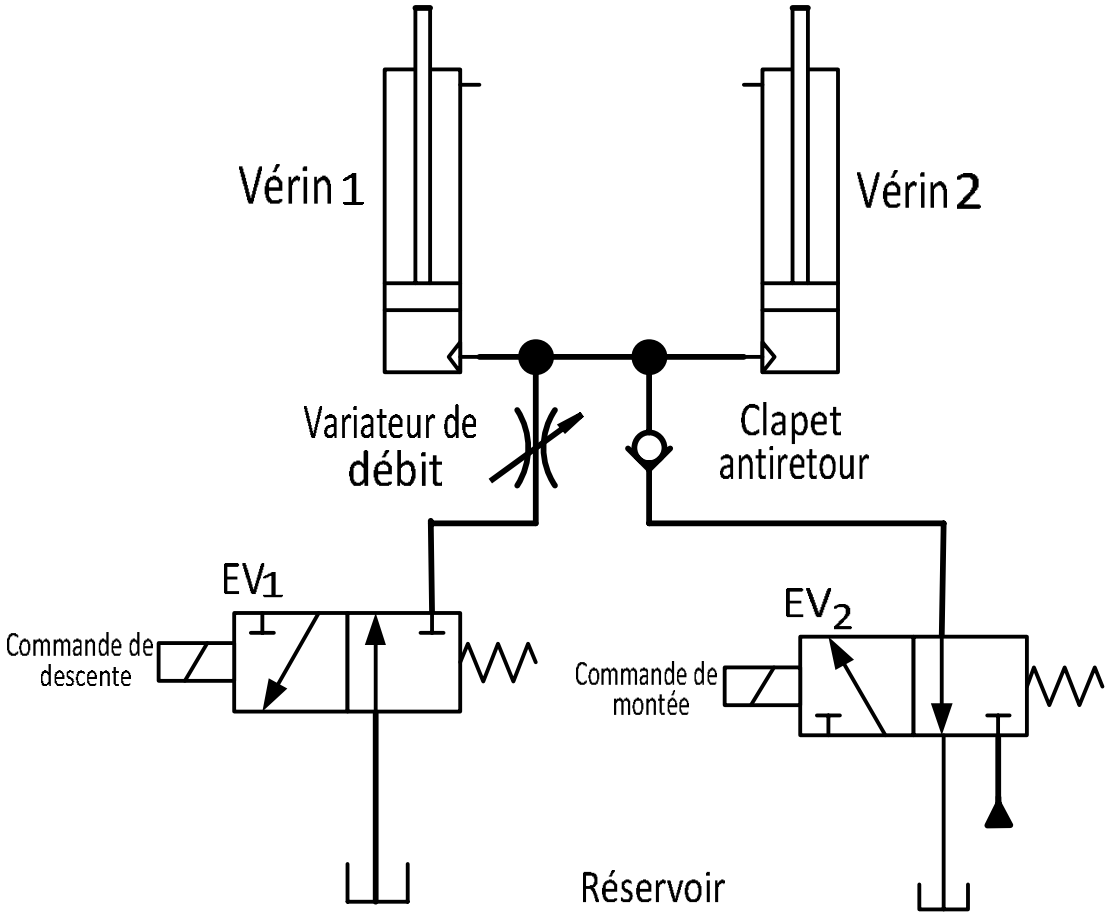

Caractéristiques Vérin simple effet HPI SE 35

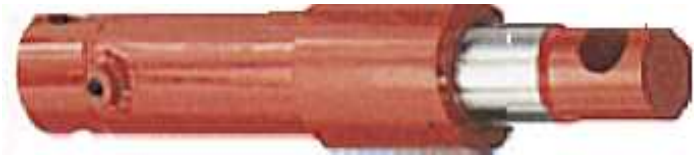

Pression maxi d'utilisation 200 bars
Diamètre nominal : 35 mm ; course : 125 mm

D.Res 6

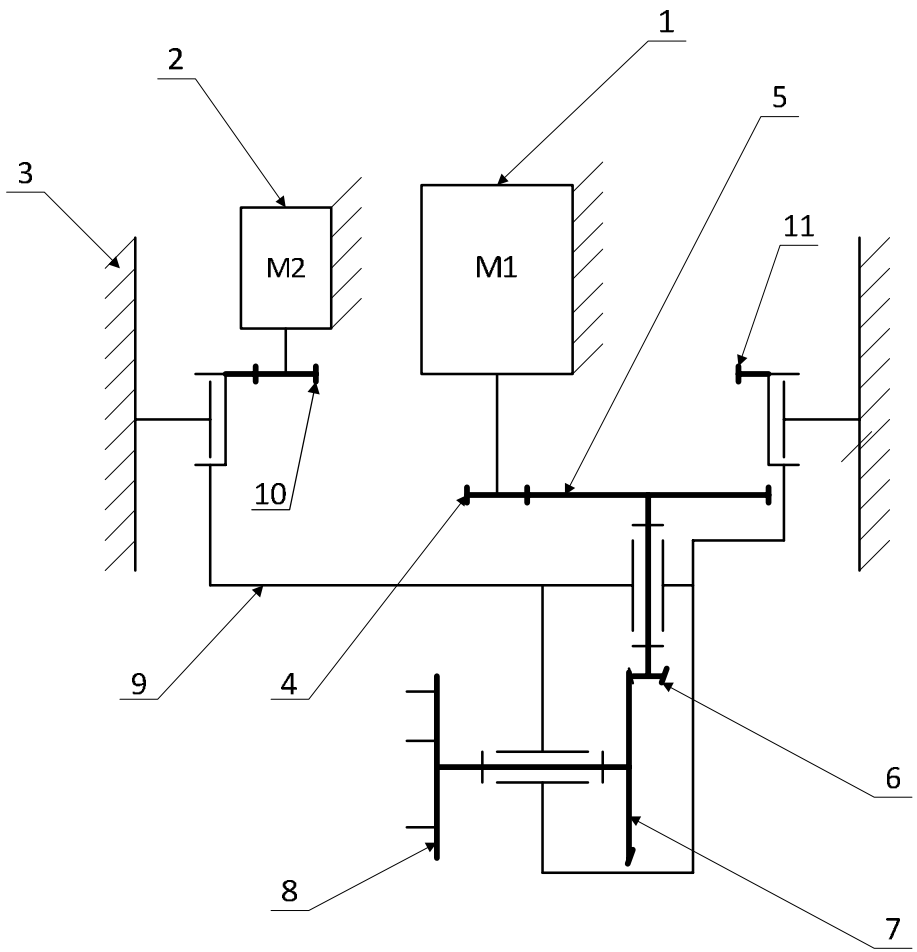

1	Moteur de traction : Moteur asynchrone triphasé 3 KW.		
2	Moteur de pivotement : Moteur à courant continu 2,2 KW.		
3	Châssis.		
4	Pignon d'entrée :	$Z_4 = 23$	Réducteur et renvoi d'angle.
5	Roue dentée :	$Z_5 = 64$	
6	Pignon conique :	$Z_6 = 6$	
7	Roue conique :	$Z_7 = 37$	
8	Moyeu de roue motrice.		
9	Sous ensemble pivotant.		
10	Pignon.		Réducteur de Pivotement.
11	Couronne dentée.		

D.Res 7

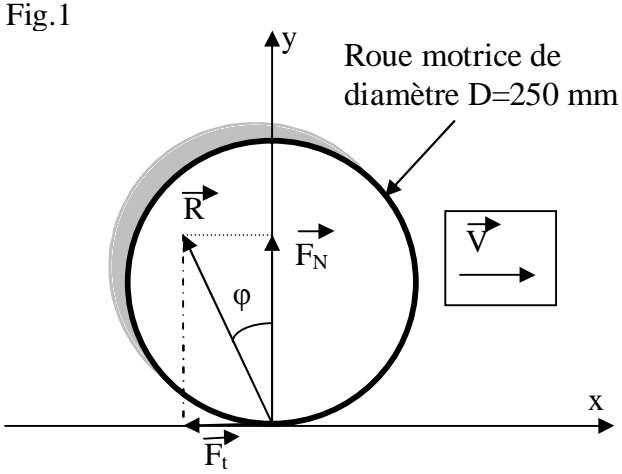

Fig.1

Cm : couple moteur,
Nm : Vitesse de rotation du moteur,
Cr : Couple à la sortie du réducteur,
Nr : Vitesse de rotation à la sortie du réducteur,
$\vec{F_t}$: Composante tangentielle de l'action du sol sur la roue motrice,
$\vec{F_N}$: Composante normale de l'action du sol sur la roue motrice,
$\vec{V}$: Vitesse de translation du transpalette,
D : diamètre de la roue motrice,
φ : Angle d'adhérence sol/roue motrice.

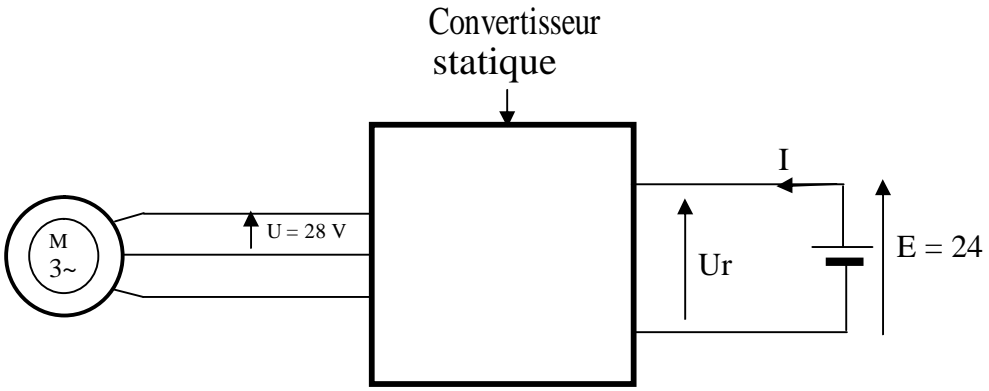

Fig.2

Courbe $V_t(t)$

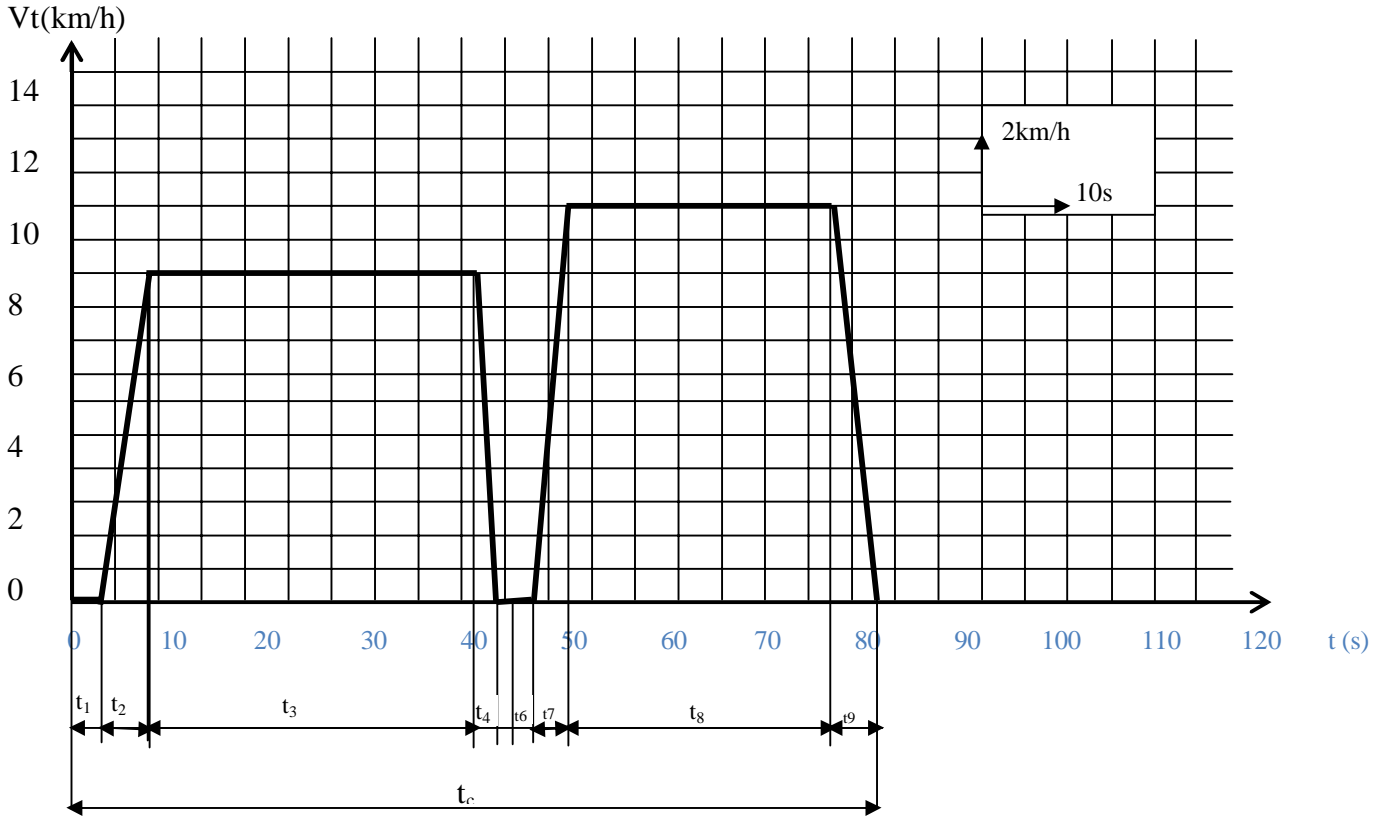

Fig.3

Grille d'évaluation

Situation d'évaluation 1

TÂCHES	Questions	Note
TÂCHE 1	1-1-1 : Diagramme des interacteurs.	2 points
	1-1-2 : Tableau des fonctions de service.	1,5 point
TÂCHE 2	1-2 : Diagramme des chaînes fonctionnelles.	2 points
TOTAL SEV1	5,5 points	

Situation d'évaluation 2

TÂCHE 1	2-1-1 : Schéma cinématique minimal dans la position basse	1 point
	2-1-2 : **Mesures et déplacement**	**1 point**
TÂCHE 2	2-2-1 : **Alimentation des électrovannes**	0,5 point
	2-2-2 : **Fonction du variateur de débit**	0,5 point
	2-2-3 : Problème si l'on appuie simultanément sur m et d ; solution.	0,5 point
	2-2-4 : **Table de vérité**	0,5 point
	2-2-5 : Equation logique des électrovannes	1 point
	2-2-6 : Schéma électrique de commande des électrovannes.	0,5 point
TÂCHE 3	2-3-1 : Section nominale minimale d'un vérin (section du piston).	0,5 point
	2-3-2 : Validité du vérin.	1 point
TOTAL SEV2	7 points	

Situation d'évaluation 3

TÂCHE 1	3-1-1 : Intensité de l'effort tangentiel F_t.	0,5 point
	3-1-2 : Calcul de Cr et de Nr	1 point
	3-1-3 : Détermination du rapport de réduction k et de Nm	1 point
	3-1-4 : Détermination de **P**m et de **C**m du moteur	1 point
TÂCHE 2	3-2-1 : Détermination de Wb disponible de la batterie.	0,5 point
	3-2-2 : a) Tableau b) Temps global t_c c) Energie total Wc	0,5 point 0,5 point 0,5 point
	3-2-3 : Nature de la conversion d'énergie.	0,5 point
	3-2-4 : Calcul du temps d'utilisation du transpalette t_u	0,5 point
	3-2-5 : Calcul du nombre de camions n_c que la batterie peut d'assurer.	0,5 point
	3-2-6 : Calcul de la capacité **Q**en (Ah) de la batterie.	0,5 point
TOTAL SEV3	7,5 points	

TOTAL SEV1+SEV2+SEV3	20 points